Ime in Priimek : _____

Datum : _____

www.otroci.org

Otrokom in staršem prijazna stran na internetu

GEOMETRIJA

1.

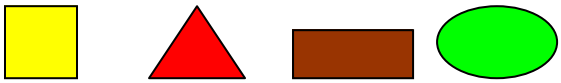

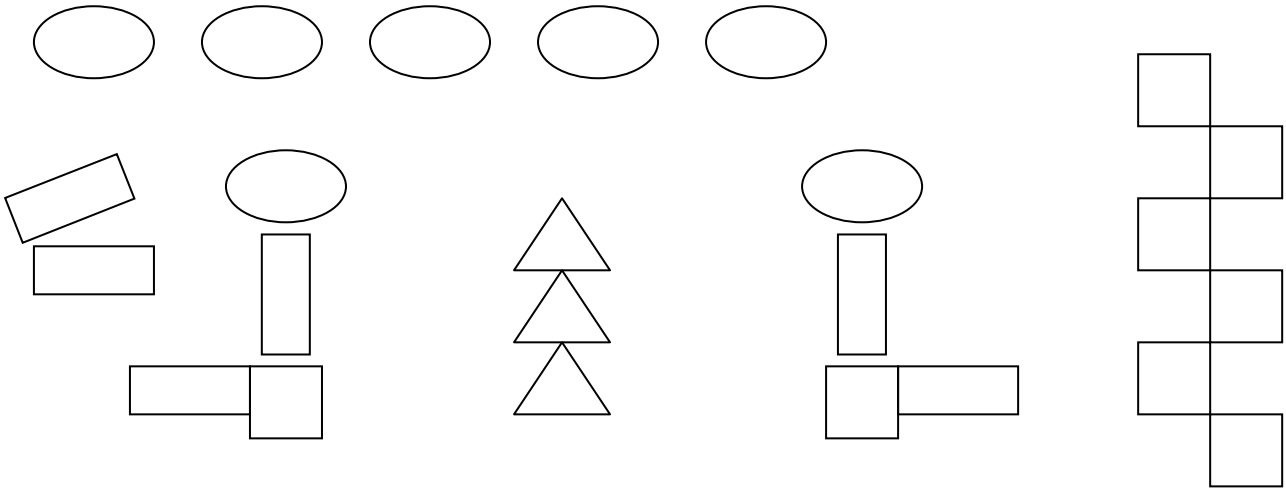

Pobarvaj:

2. Število likov iz zgornje naloge prikaži v tabeli.

3. Nariši 5 lomljenih sklenjenih črt in 5 lomljenih nesklenjenih črt.

© Stran za Otroke http://www.otroci.org – Vse pravice pridržane. Izdelek je avtorsko delo in je zaščiten z zakonom o avtorskih pravicah. Nepooblaščeno kopiranje in uporaba v komercialne namene je PREPOVEDANA. Avtor NATAŠA ANDERLIČ.

VSE TE UČNE LISTE (skupaj Z REŠITVAMI) in še ostale učne liste za MATEMATIKO (skupaj 200 učnih listov) dobite na CD-ju z učnimi listi. Za naročilo obiščite stran za otroke http://www.otroci.org

REŠITVE

1.

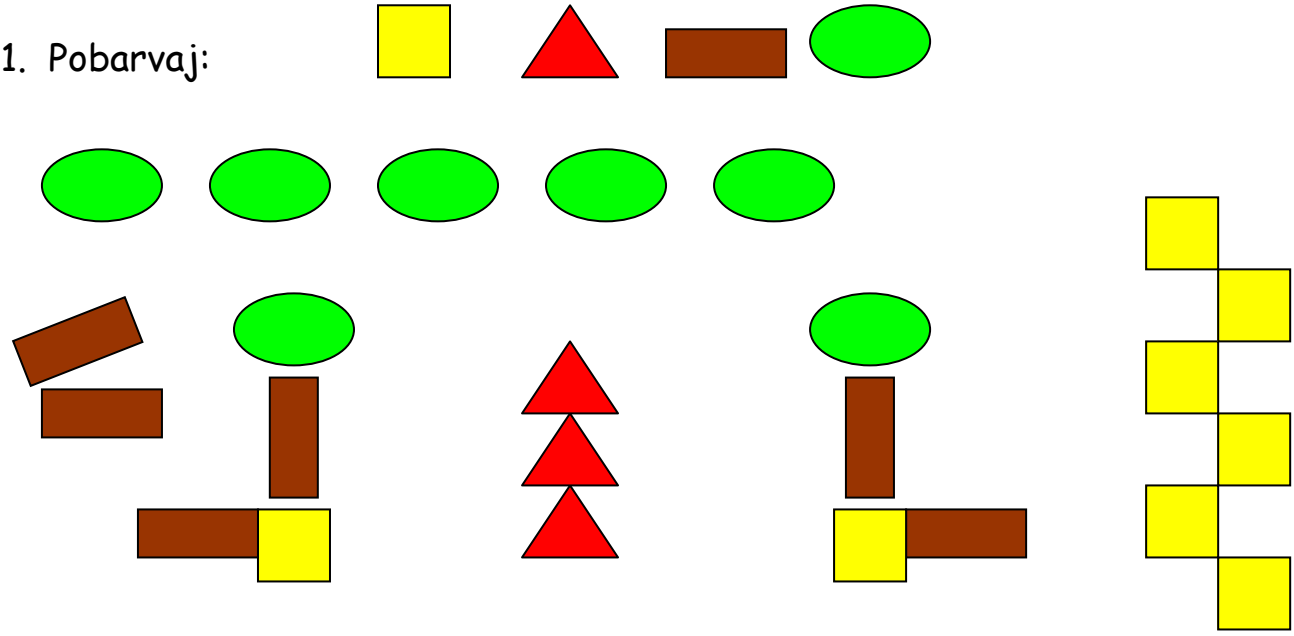

Pobarvaj:

2. Število likov iz zgornje naloge prikaži v tabeli.

3.

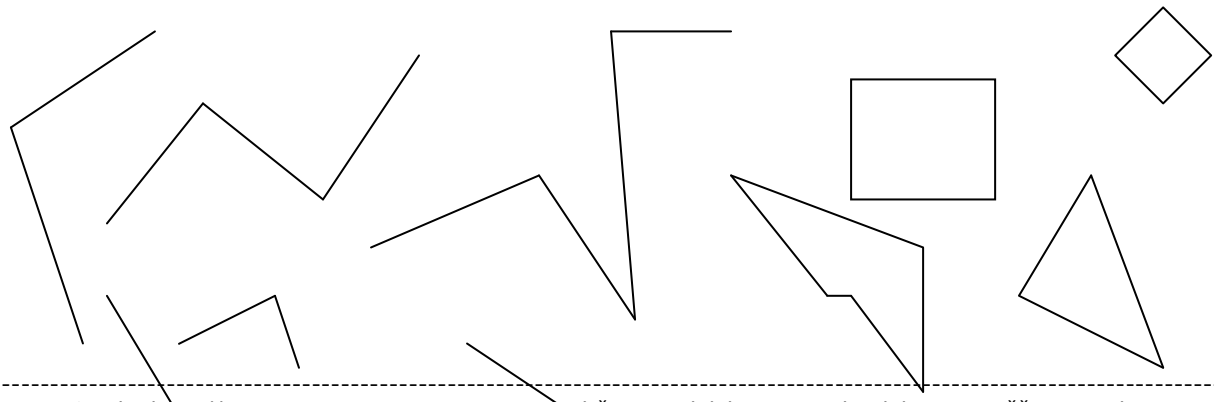

Nariši 5 lomljenih sklenjenih črt in 5 lomljenih nesklenjenih črt.

© Stran za Otroke http://www.otroci.org – Vse pravice pridržane. Izdelek je avtorsko delo in je zaščiten z zakonom o avtorskih pravicah. Nepooblaščeno kopiranje in uporaba v komercialne namene je PREPOVEDANA. Avtor NATAŠA ANDERLIČ.
VSE TE UČNE LISTE (skupaj Z REŠITVAMI) in še ostale učne liste za MATEMATIKO (skupaj 200 učnih listov) dobite na CD-ju z učnimi listi. Za naročilo obiščite stran za otroke http://www.otroci.org

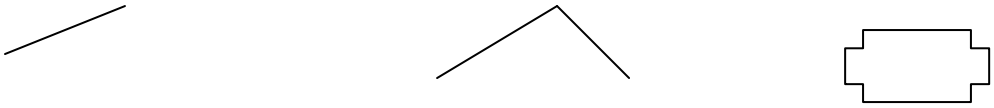

© Stran za Otroke http://www.otroci.org – Vse pravice pridržane. Izdelek je avtorsko delo in je zaščiten z zakonom o avtorskih pravicah. Nepooblaščeno kopiranje in uporaba v komercialne namene je PREPOVEDANA. Avtor NATAŠA ANDERLIČ.
VSE TE UČNE LISTE (skupaj Z REŠITVAMI) in še ostale učne liste za MATEMATIKO (skupaj 200 učnih listov) dobite na CD-ju z učnimi listi. Za naročilo obiščite stran za otroke http://www.otroci.org